تدریس خصوصی ریاضی به صورت حضوری و آنلاین با دبیران حرفه ای و پیگیری قدرتمند در مدرسانه

۸۸۹۰۴۰۰۲ - ۸۸۹۰۶۹۰۹ - ۲۶۵۷۰۸۱۰ - ۴۴۰۲۵۸۶۰

کد تهران ۰۲۱

۱ .

(۲ نمره)

اگر از ۷۵ سیب زرد و قرمز جعبه‌ای ۵۲ سیب زرد باشد، چند سیب قرمز است؟ (سرای دانش – خرداد ۱۴۰۲)

۲ .

(۲ نمره)

۴۵ نفر در یک کلاس هستند. بعد از مدتی ۱۲ نفر از بیرون وارد کلاس می‌شوند و ۱۴ نفر دیگر از کلاس بیرون می‌روند. اکنون تعداد افرادی که سر کلاس هستند،چند نفر هستند؟

۳ .

(۲ نمره)

سعید ۴۱ ساله می باشد و امیر ۲۷ سال دارد. چند سال بگذرد تا امیر هم به سن ۴۱ سال برسد ؟

۴ .

(۲ نمره)

علی ۴۹ تومان پول دارد. برادرش ۳۰ تومان بیش تر از علی دارد. این دو برادر روی هم چند تومان پول دارند ؟

۵ .

(۲ نمره)

سامان یک کتاب ۳۰ صفحه ای دارد و می خواهد در روز های چهارشنبه و پنج شنبه و جمعه آن را بخواند. اگر روز چهارشنبه ۶ صفحه و در روز های بعدی یک صفحه بیشتر از شب قبل بخواند چند صفحه باقی مانده است ؟

مدرسانه ، آینده را تصاحب کن

تدریس خصوصی ریاضی و مشاوره تحصیلی ۴۴۰۲۵۸۶۰-۰۲۱ و ۸۸۹۰۴۰۰۲-۰۲۱

تدریس خصوصی ریاضی به صورت حضوری و آنلاین با دبیران حرفه ای و پیگیری قدرتمند در مدرسانه

۸۸۹۰۴۰۰۲ - ۸۸۹۰۶۹۰۹ - ۲۶۵۷۰۸۱۰ - ۴۴۰۲۵۸۶۰

کد تهران ۰۲۱

. ۶

(۲ نمره)

سعید ۴۱ ساله می باشد و امیر ۲۷ سال دارد. چند سال بگذرد تا امیر هم به سن ۴۱ سال برسد؟

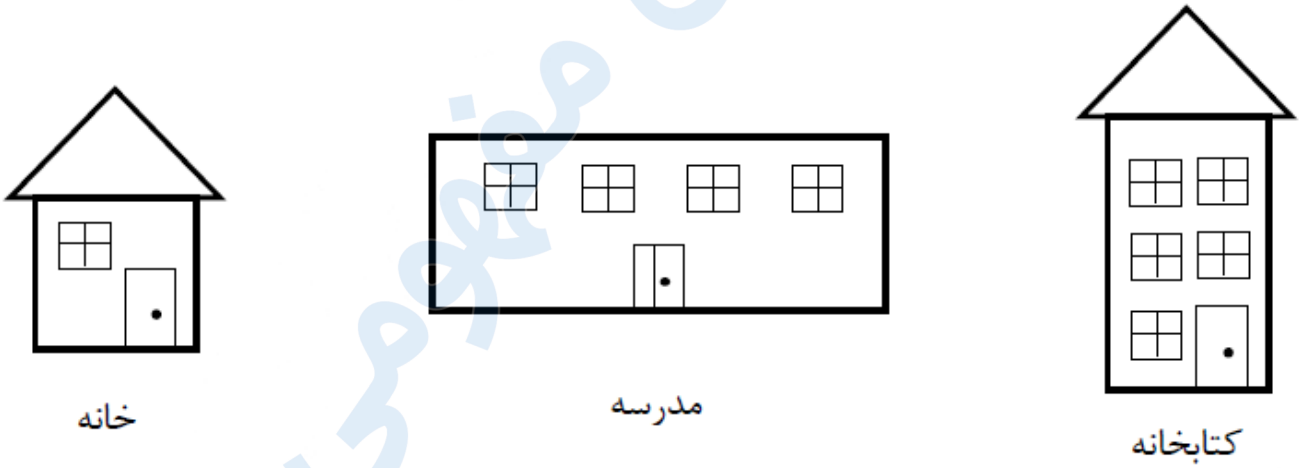

. ۷

(۲ نمره)

برای رفتن از خانه به مدرسه ۲ راه متفاوت وجود دارد و برای رفتن از مدرسه به کتابخانه ۳ راه مختلف وجود دارد . با استفاده از روش رسم شکل تعیین کنید به چند روش مختلف می توان از خانه به کتابخانه رفت؟

. ۸

(۲ نمره)

فاطمه ۲۹ شکلات داشت. مادرش به او ۴۱ شکلات دیگر داد. اکنون فاطمه چند شکلات دارد؟

مدرسانه ، آینده را تصاحب کن

تدریس خصوصی ریاضی و مشاوره تحصیلی ۴۴۰۲۵۸۶۰-۰۲۱ و ۸۸۹۰۴۰۰۲-۰۲۱

تدریس خصوصی ریاضی به صورت حضوری و آنلاین با دبیران حرفه ای و پیگیری قدرتمند در مدرسانه

۸۸۹۰۴۰۰۲ - ۸۸۹۰۶۹۰۹ - ۲۶۵۷۰۸۱۰ - ۴۴۰۲۵۸۶۰

کد تهران ۰۲۱

---

۹ .

(۲ نمره)

حسین ۵۷ دقیقه دوید. اگر برادرش ۲۹ دقیقه کم تر از او دویده باشد، برادر حسین چند دقیقه دویده است؟

---

۱۰ .

(۲ نمره)

سعید ۳۷ سال دارد و رضا ۱۴ سال از سعید کوچکتر است ، مجموع سن آنها چقدر است؟

مدرسانه ، آینده را تصاحب کن

تدریس خصوصی ریاضی و مشاوره تحصیلی ۴۴۰۲۵۸۶۰-۰۲۱ و ۸۸۹۰۴۰۰۲-۰۲۱